# Analiza wzrokowa – kształty

eduterapeutica
Ei SYSTEM

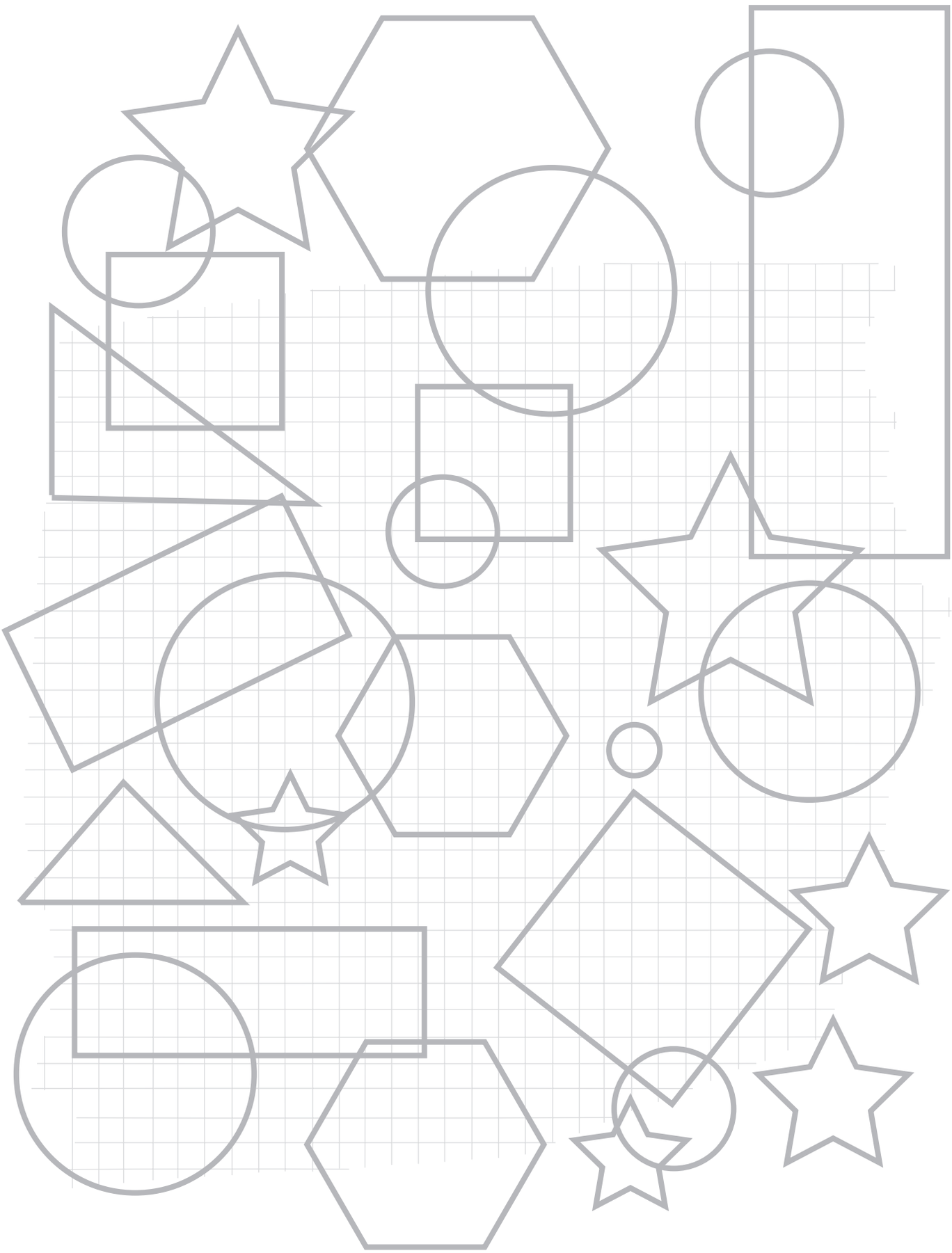

Znajdź i obrysuj wszystkie koła.

Copyright by Ei System sp. z o.o. 2019

# Analiza wzrokowa – kształty

eduterapeutica
Ei SYSTEM

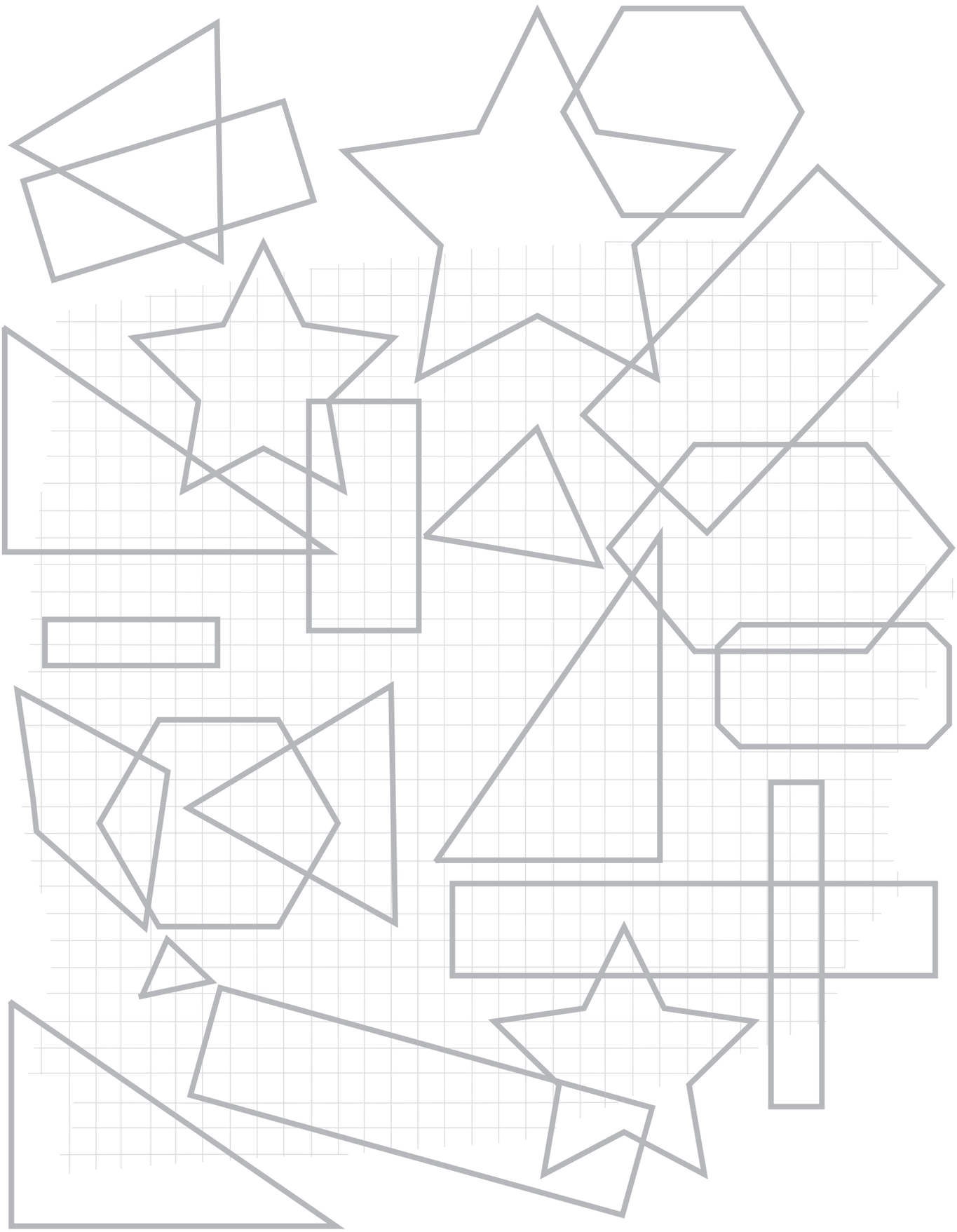

Znajdź i obrysuj wszystkie prostokąty.

Copyright by Ei System sp. z o.o. 2019

# Analiza wzrokowa – kształty

eduterapeutica
Ei SYSTEM

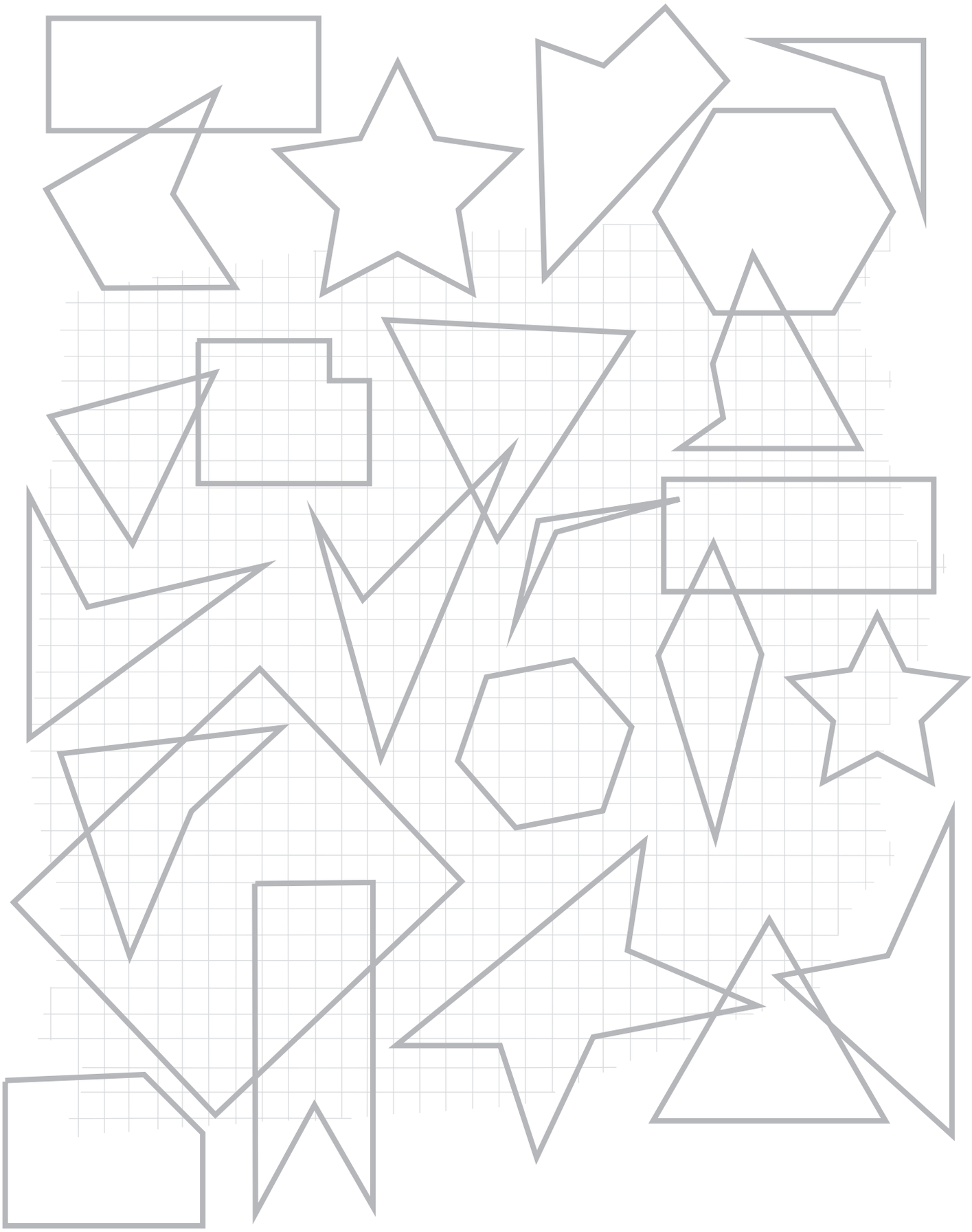

Znajdź i obrysuj wszystkie kształty wklęsłe.

Copyright by Ei System sp. z o.o. 2019

# Analiza wzrokowa – kształty

eduterapeutica
Ei SYSTEM

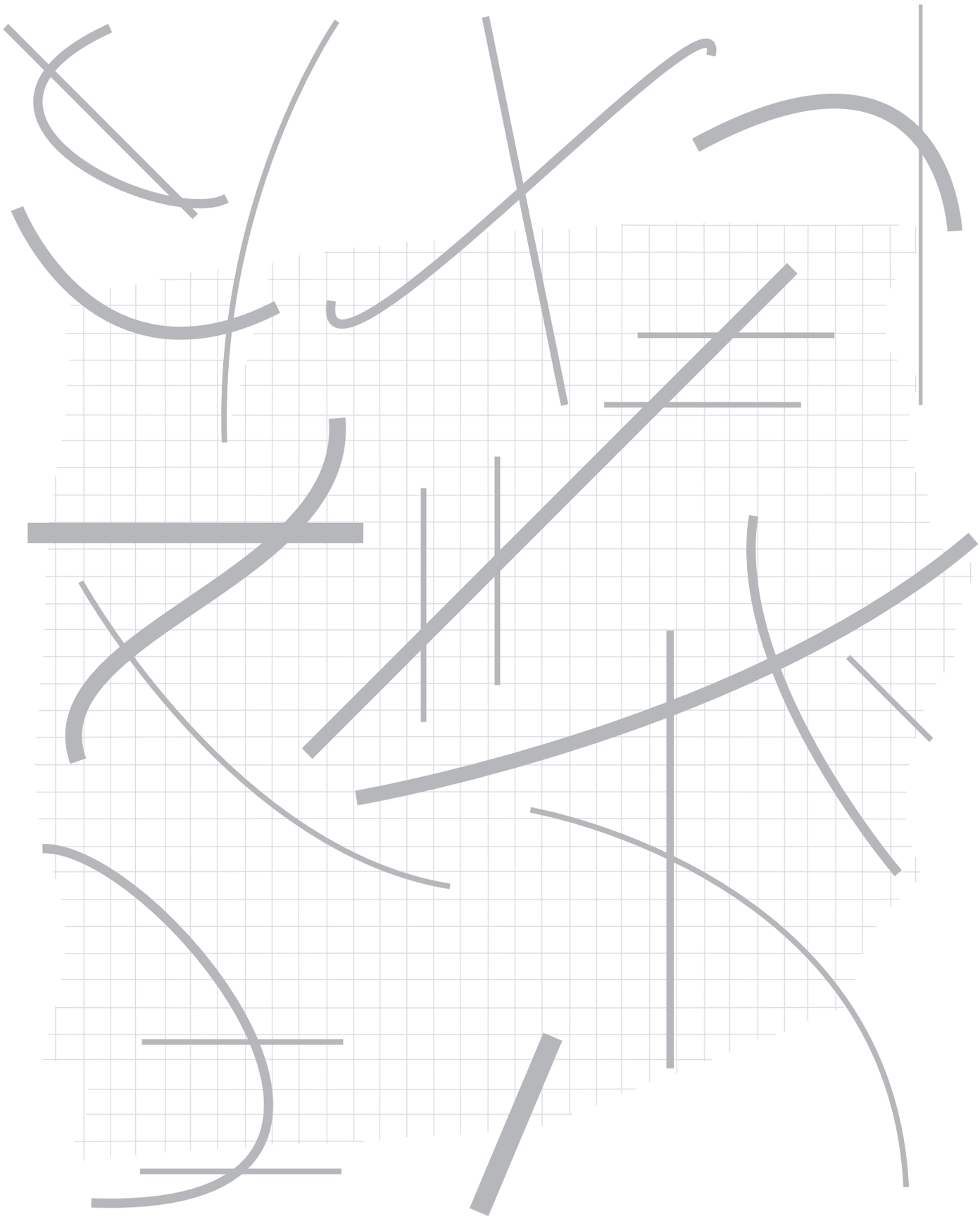

Znajdź i obrysuj wszystkie linie proste.

Copyright by Ei System sp. z o.o. 2019